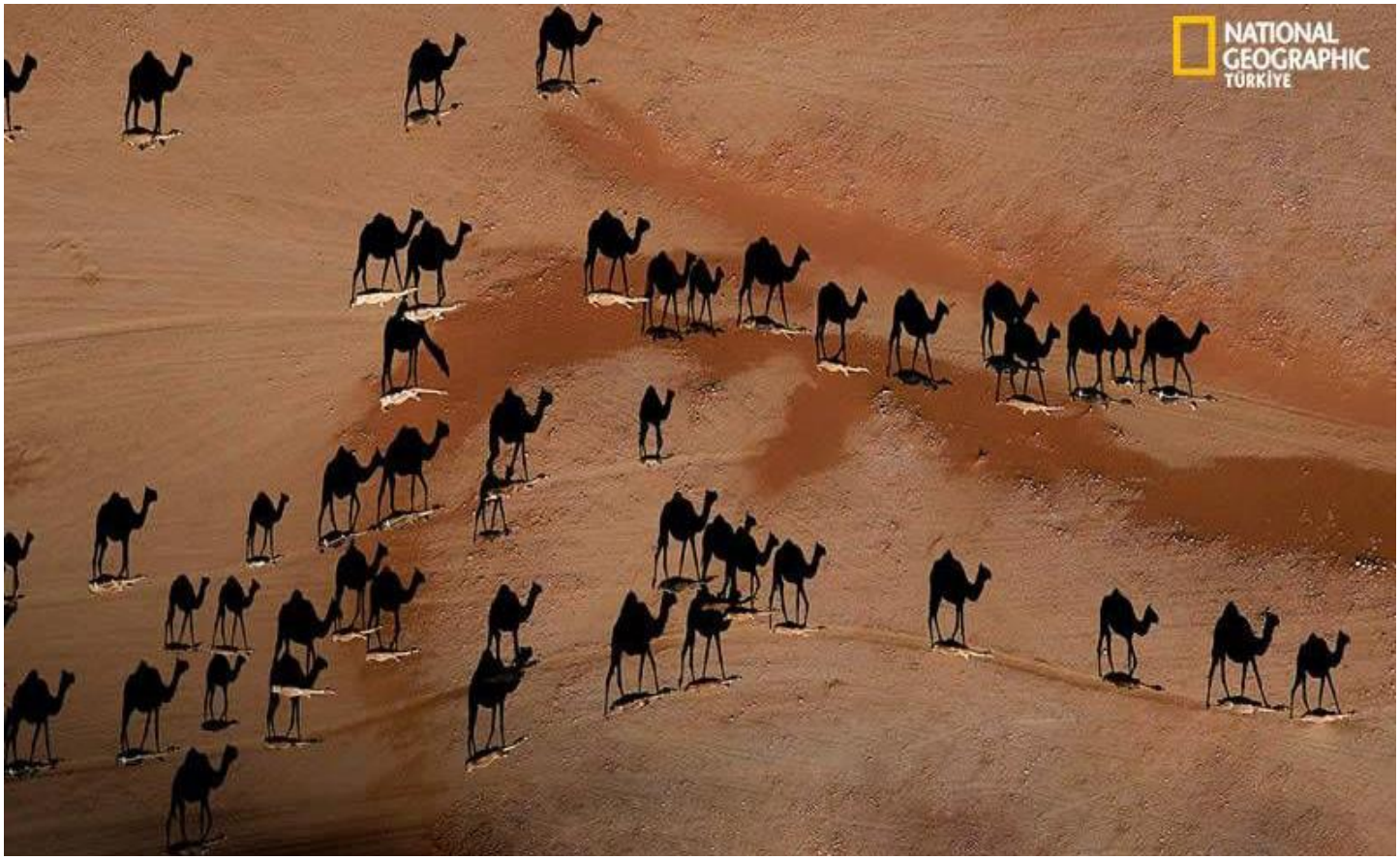

Что за белые пятна под верблюдами?

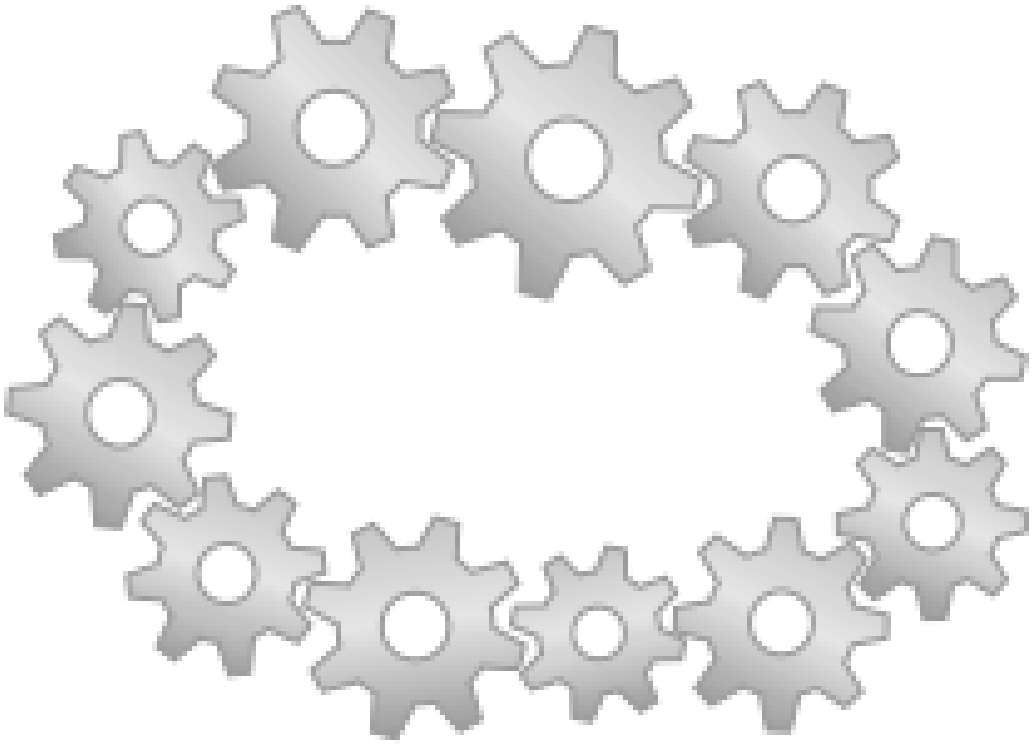

Могут ли шестеренки крутиться?

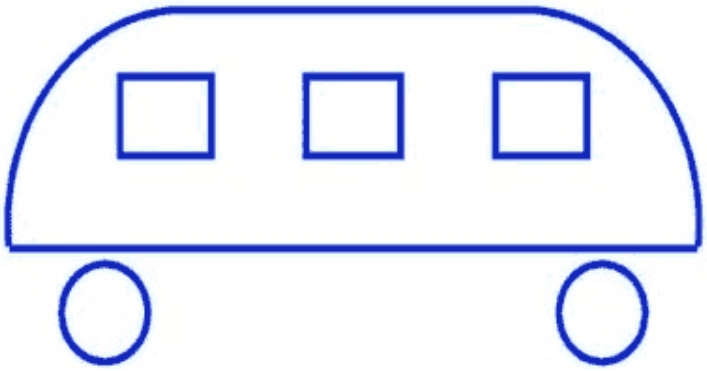

В какую сторону едет автобус?

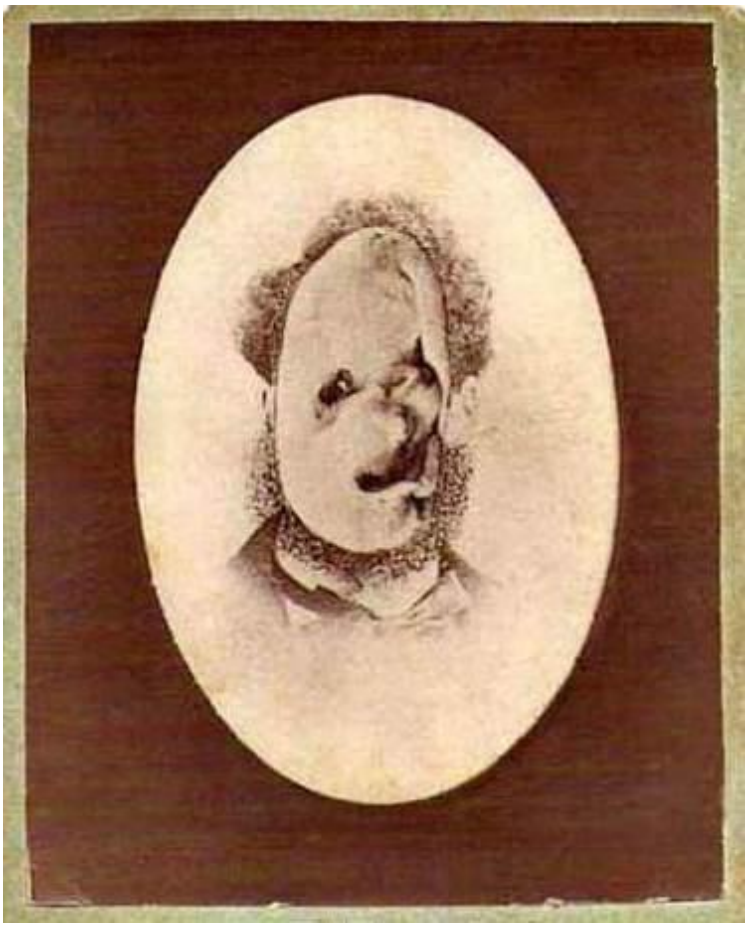

Что на рисунке?

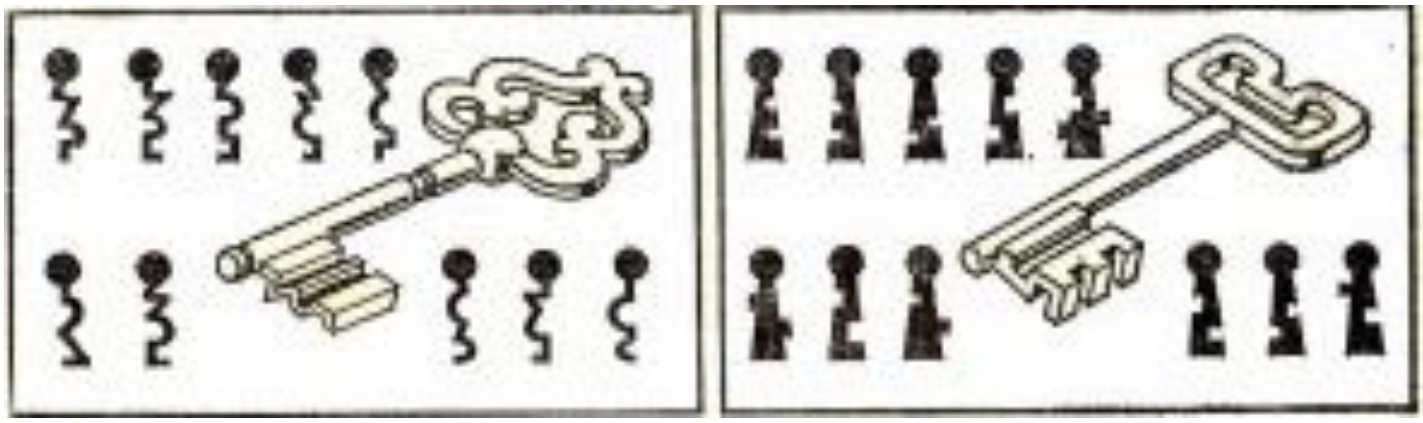

Сможешь подобрать ключ к замочной скважине?

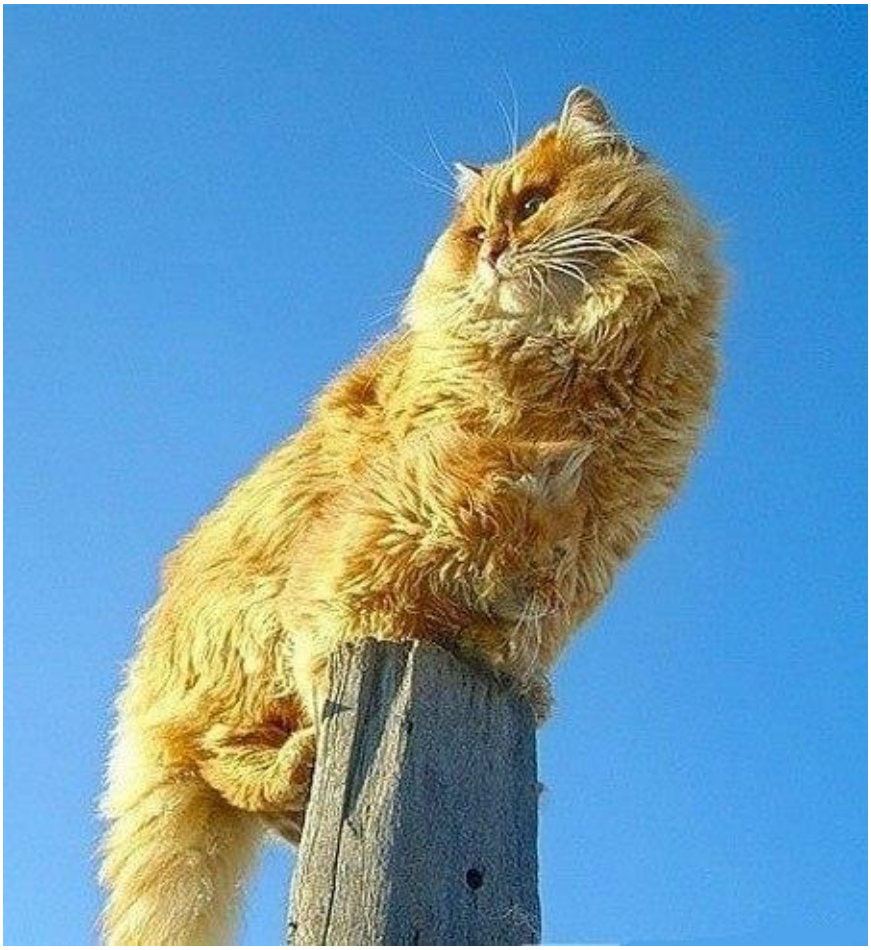

Сколько тут котов?

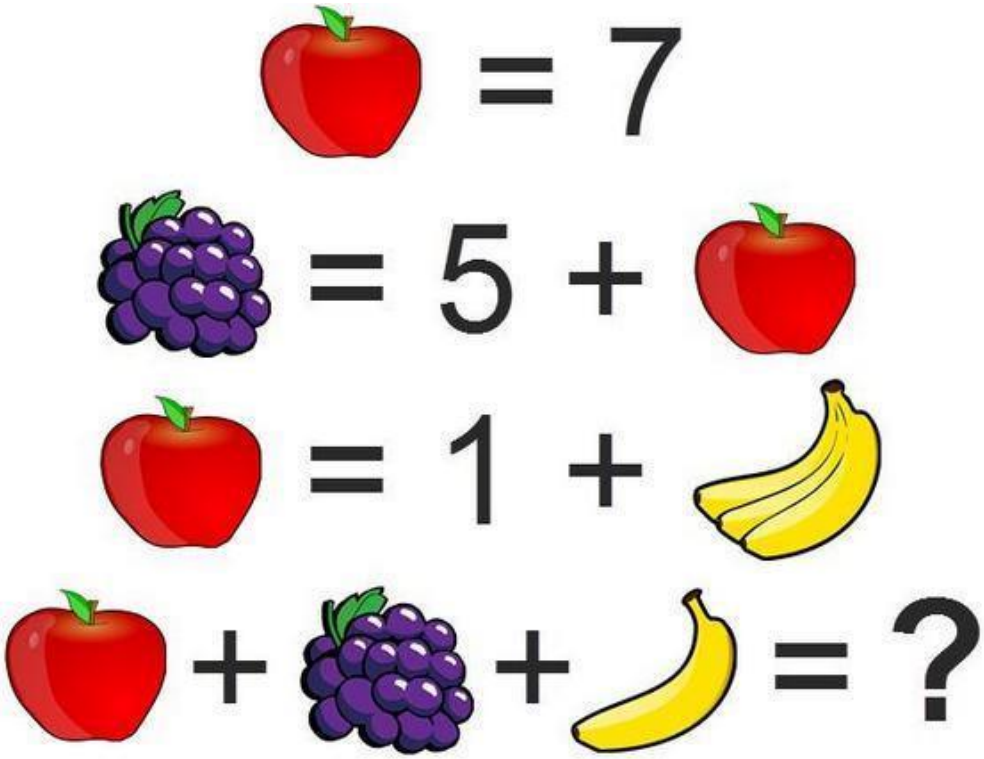

Осилишь это уравнение?